KHỞI ĐỘNG

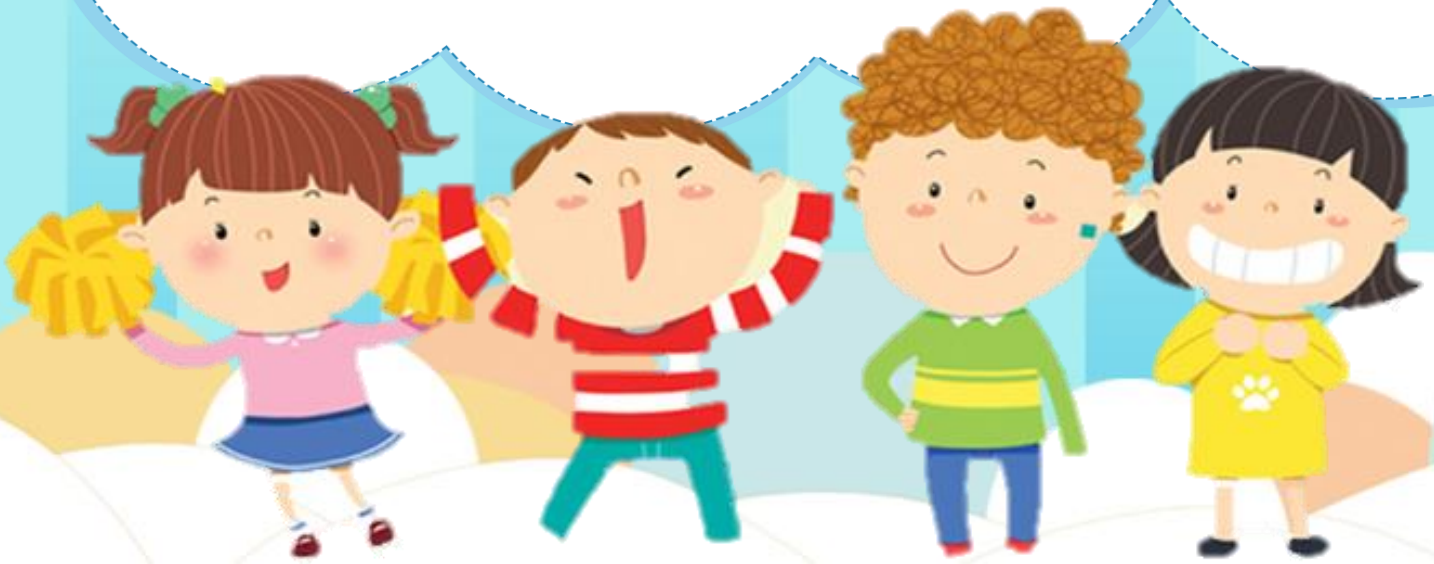

DU HÀNH VŨ TRỤ

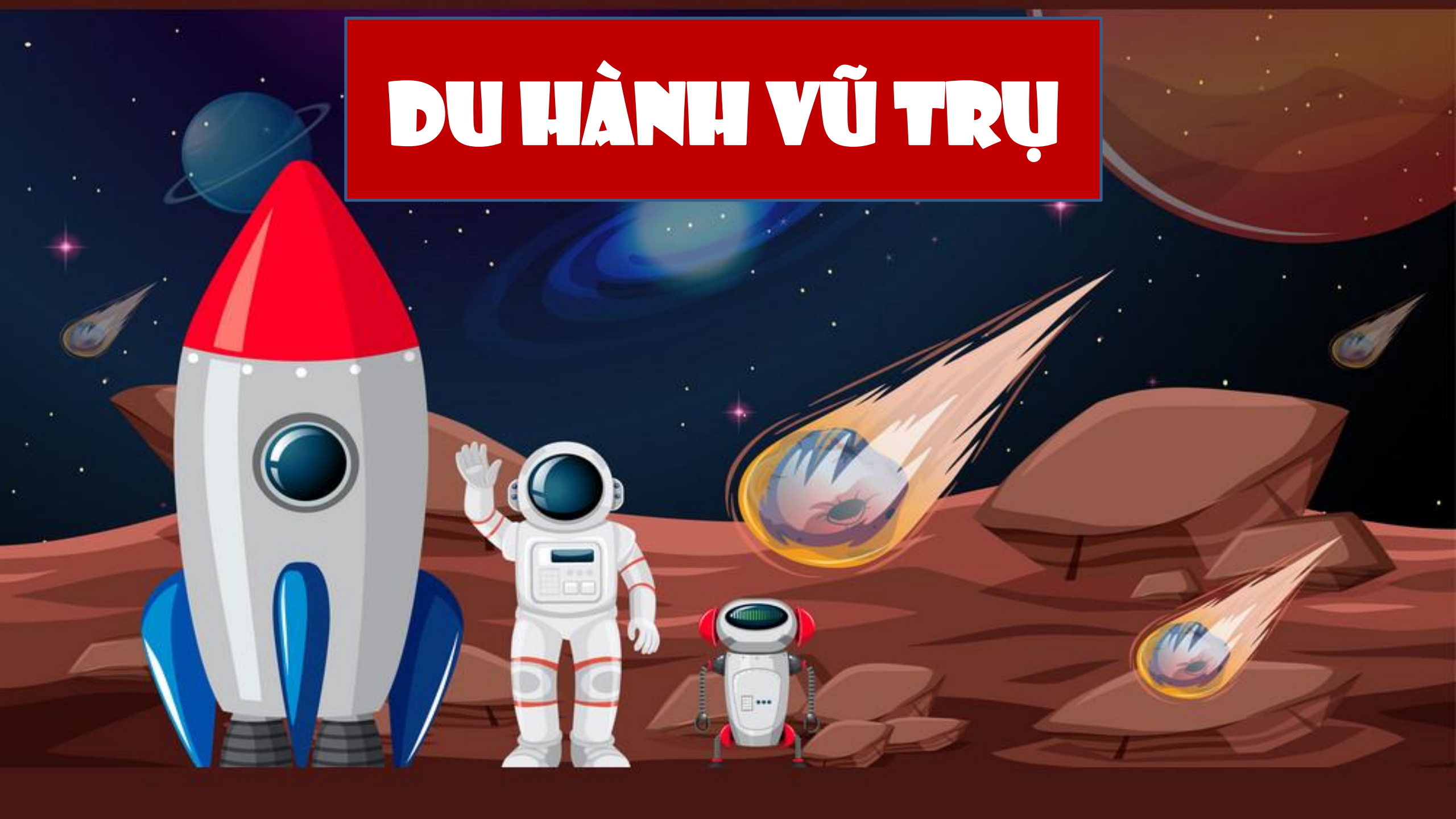

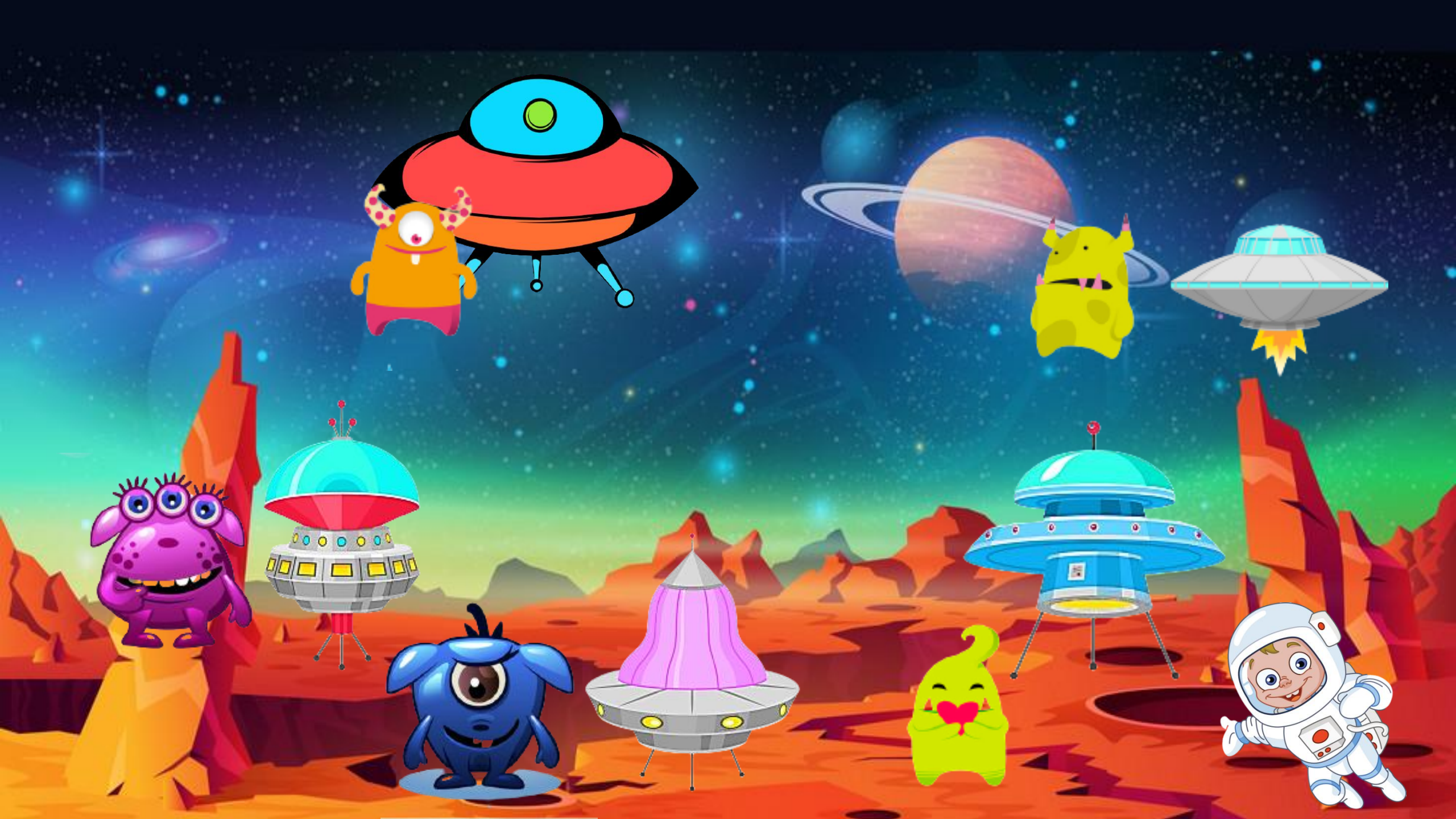

Đâu là hình tam giác?

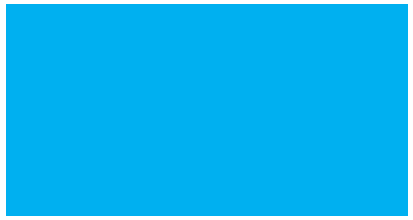

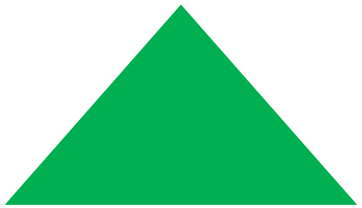

A

B

NỐI

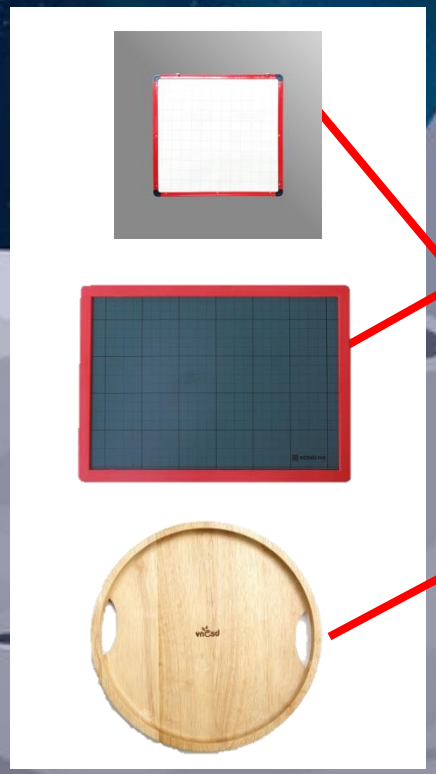

Hình chữ nhật

Hình tròn

Hình vuông

Có mấy hình chữ nhật?

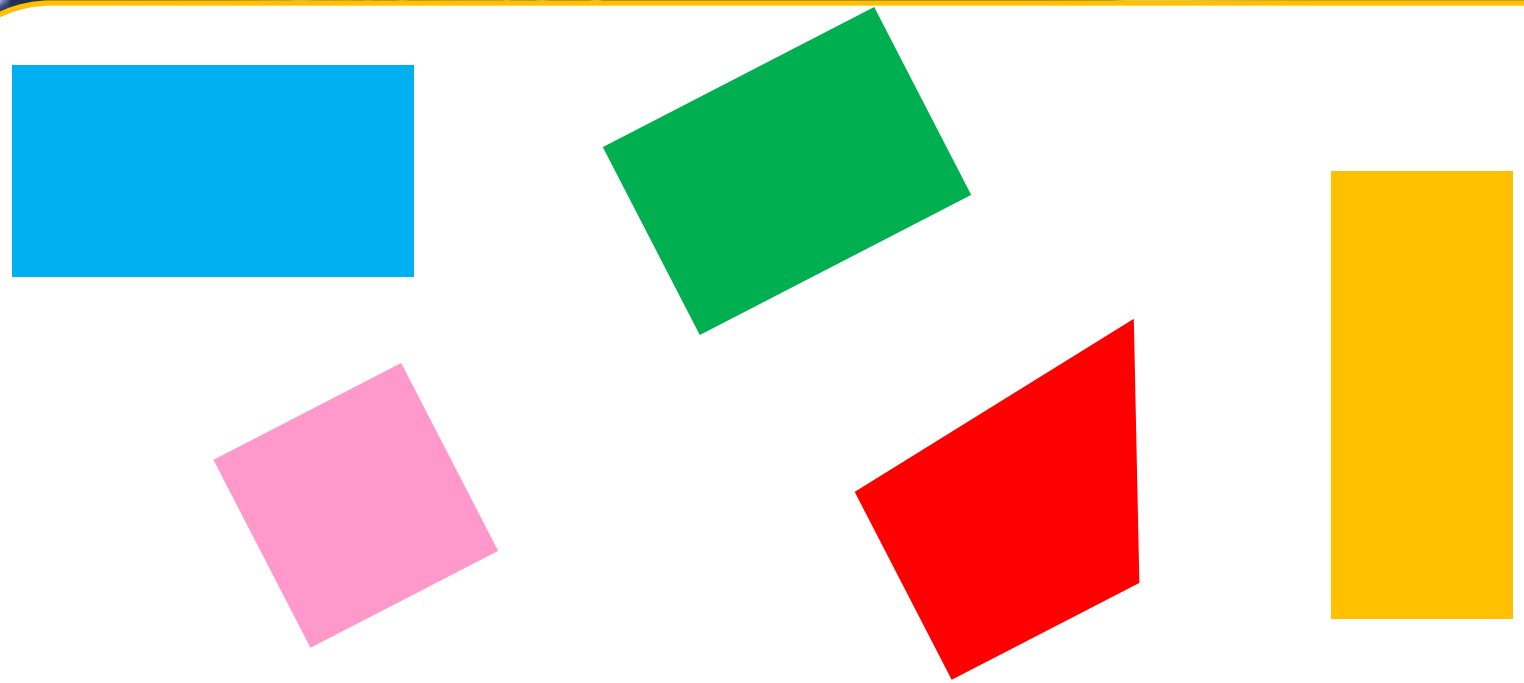

3

4

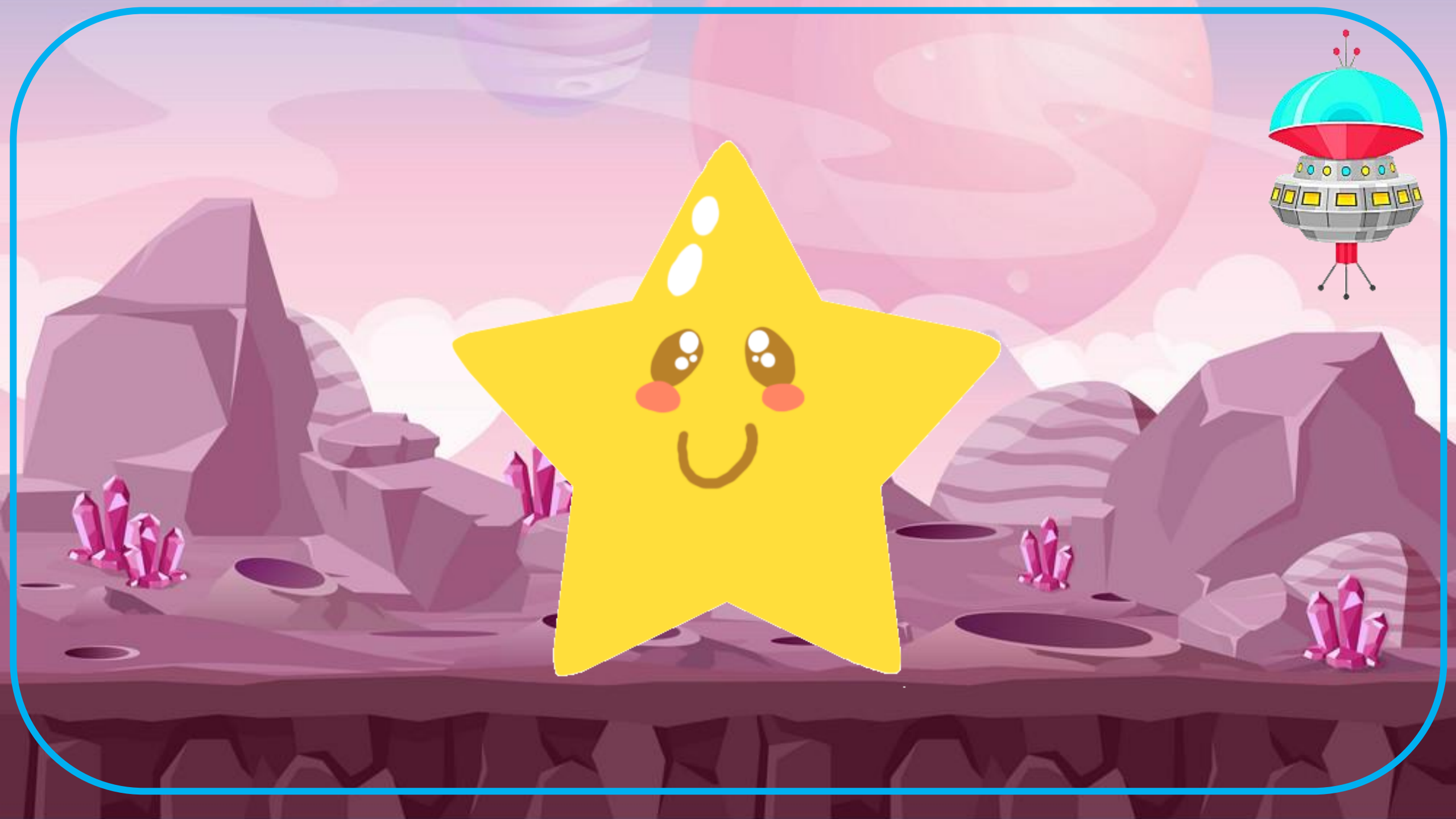

Đúng chọn Đ, sai chọn S

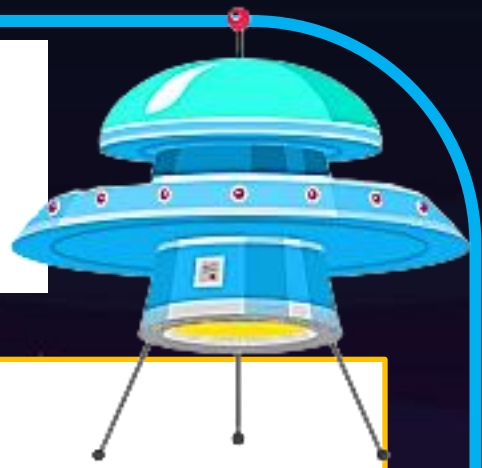

S	Quyển sách Toán của em có dạng hình tròn.
Đ	Bảng con của em có dạng hình chữ nhật.
S	Cây bút chì của em có dạng hình vuông.
Đ	Chiếc quạt treo tường có dạng hình tròn.

CHỦ ĐỀ 2

Làm quen với một số hình phẳng

BÀI 7: HÌNH VUÔNG, HÌNH TRÒN, HÌNH TAM GIÁC, HÌNH CHỮ NHẬT

(Tiết 2)

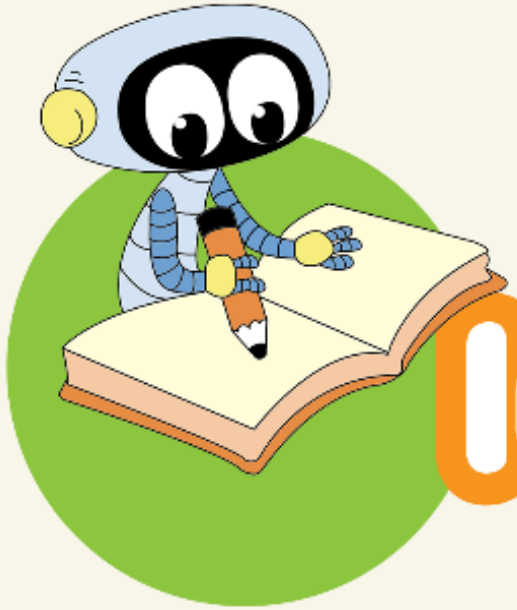

luyện tập

Trang 48

1 Có bao nhiêu hình tròn? Bao nhiêu hình vuông? Bao nhiêu hình tam giác? Bao nhiêu hình chữ nhật?

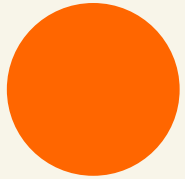

4

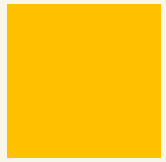

3

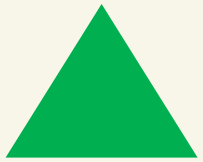

3

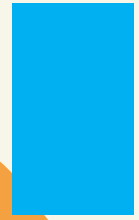

2

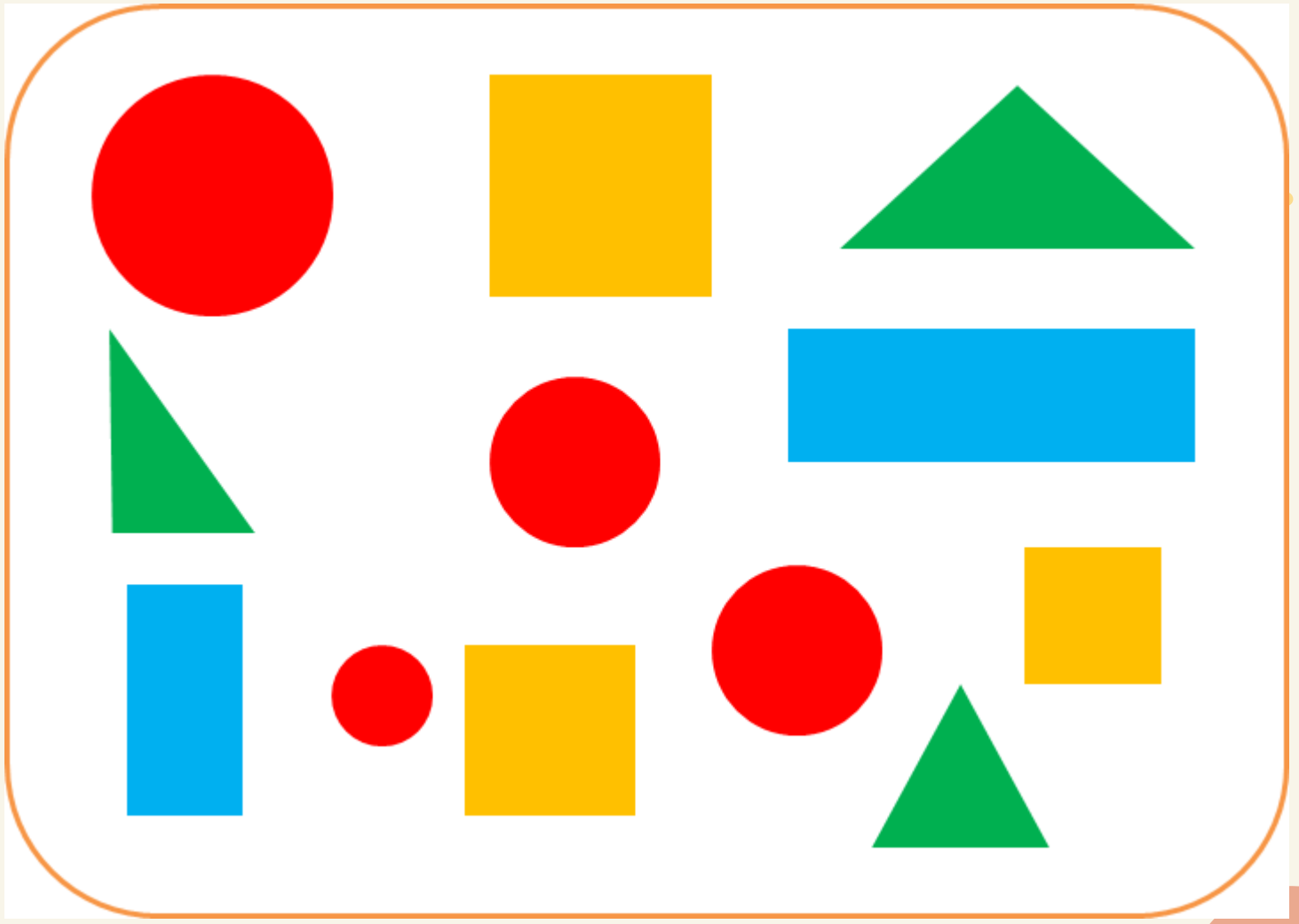

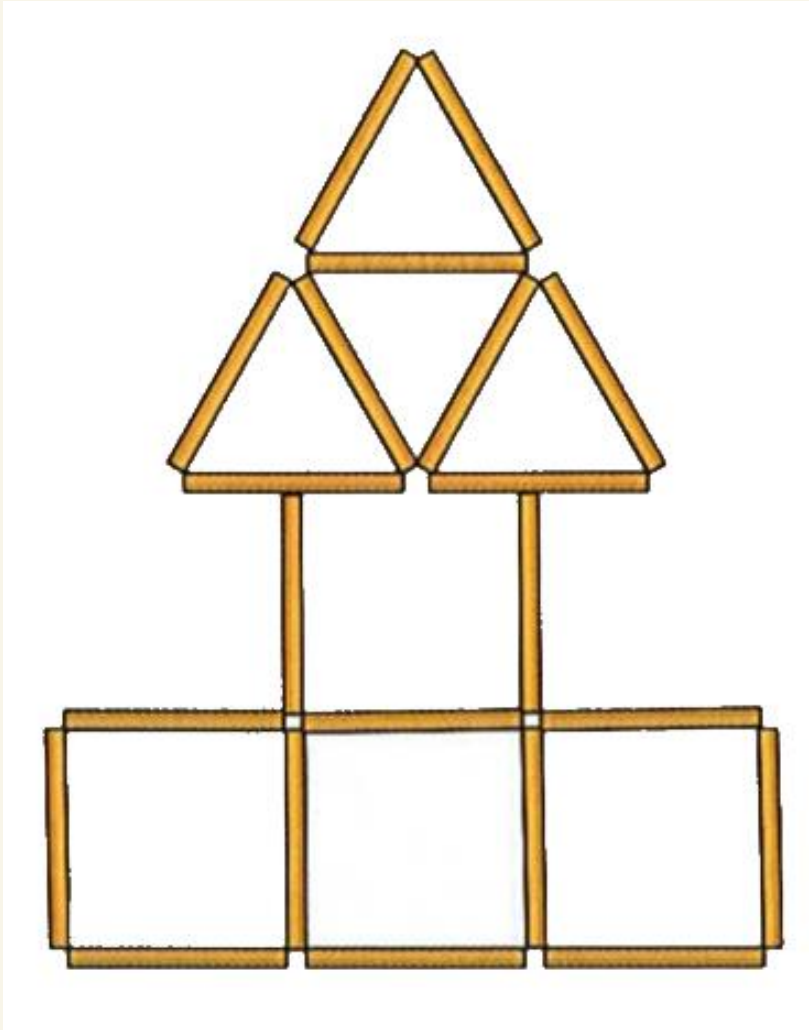

2 Các que tính được xếp thành hình dưới đây. Trong hình đó có bao nhiêu hình vuông? Bao nhiêu hình tam giác?

4

5

3 Có bao nhiêu hình vuông, hình tròn, hình tam giác, hình chữ nhật trong mỗi hình sau?

a) 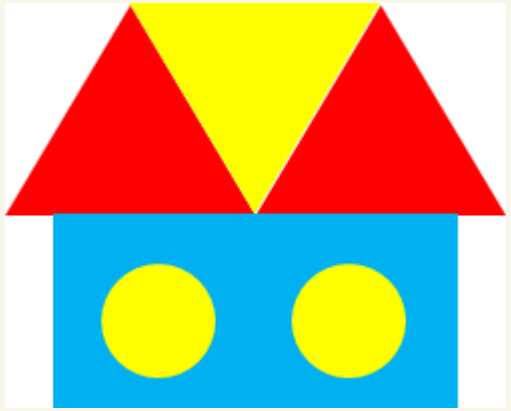

b) 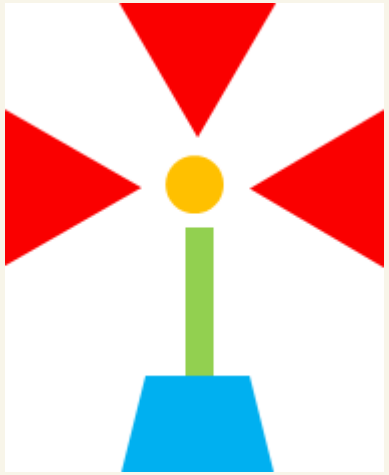

c) 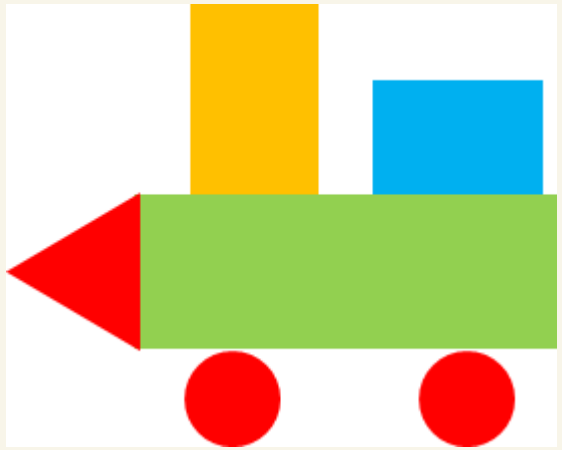

Câu	Hình tròn	Hình chữ nhật	Hình tam giác	Hình vuông
a)	2	1	3	0
b)	1	0	3	0
c)	2	3	1	0

4 Những hình nào không phải là hình vuông?

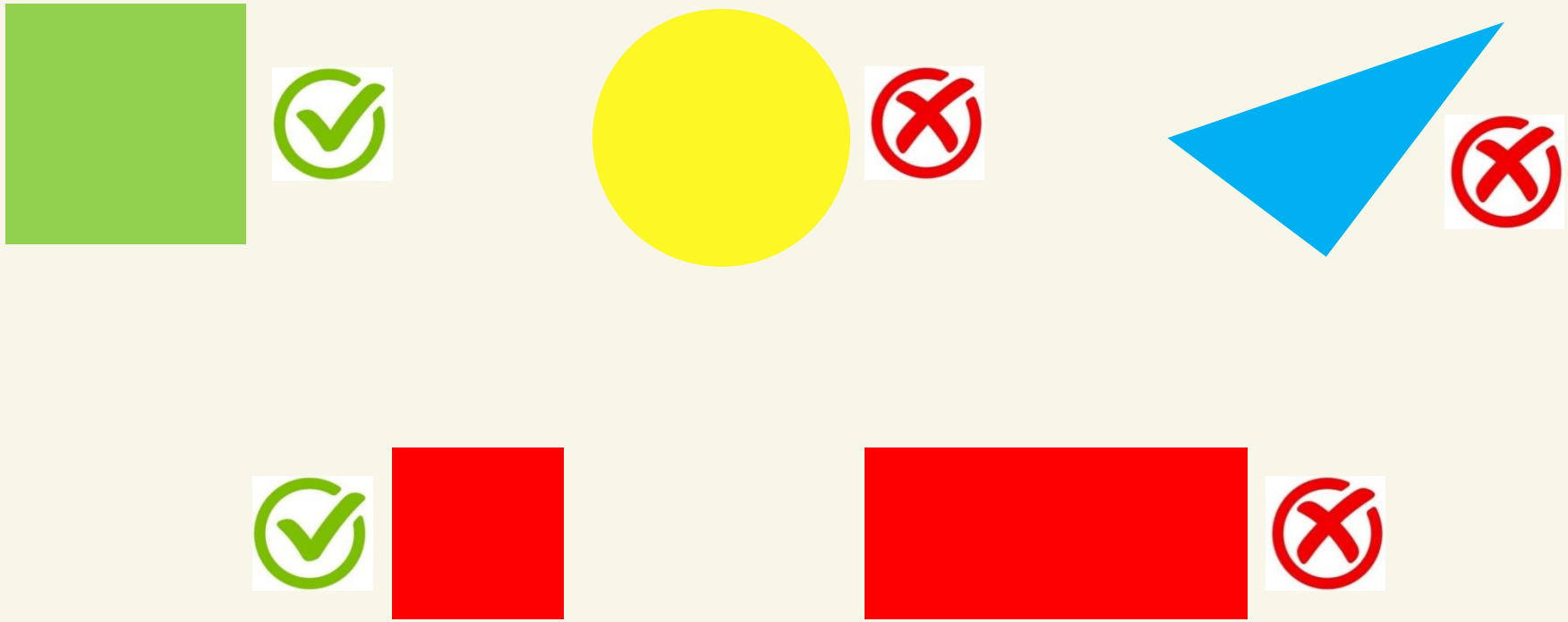

VẬN DỤNG MỞ RỘNG

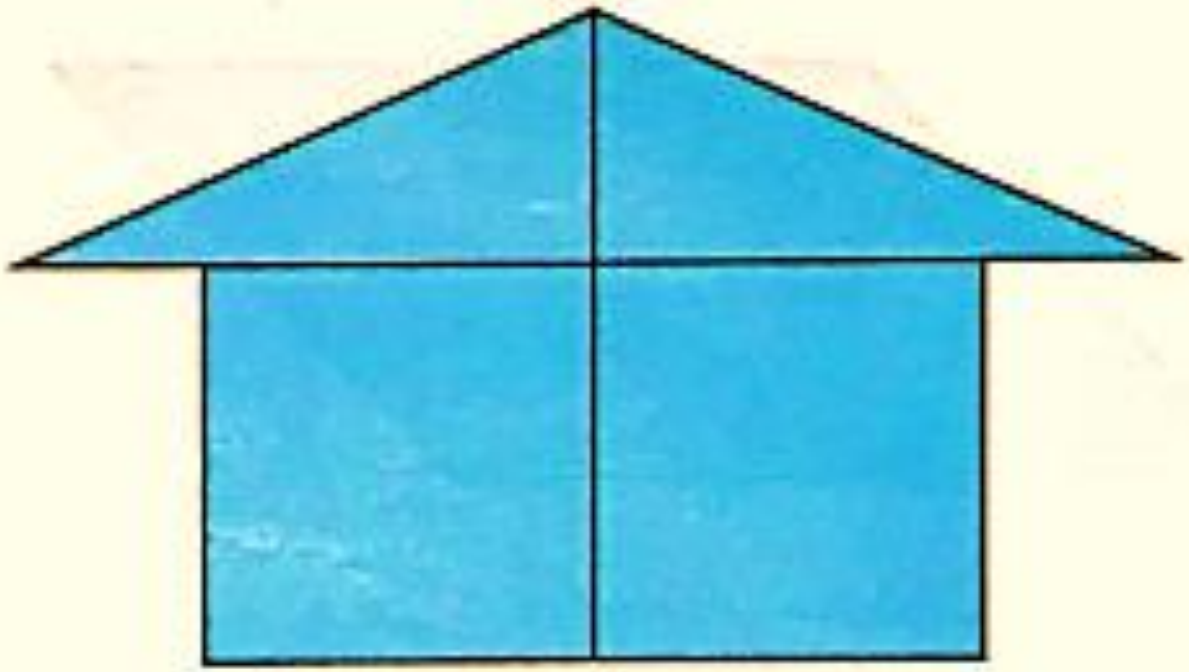

Số ?

Trong hình bên có:

- ☐ hình tam giác;
- ☐ hình vuông.

Về nhà

Ôn lại bài cũ và chuẩn bị bài tiếp theo

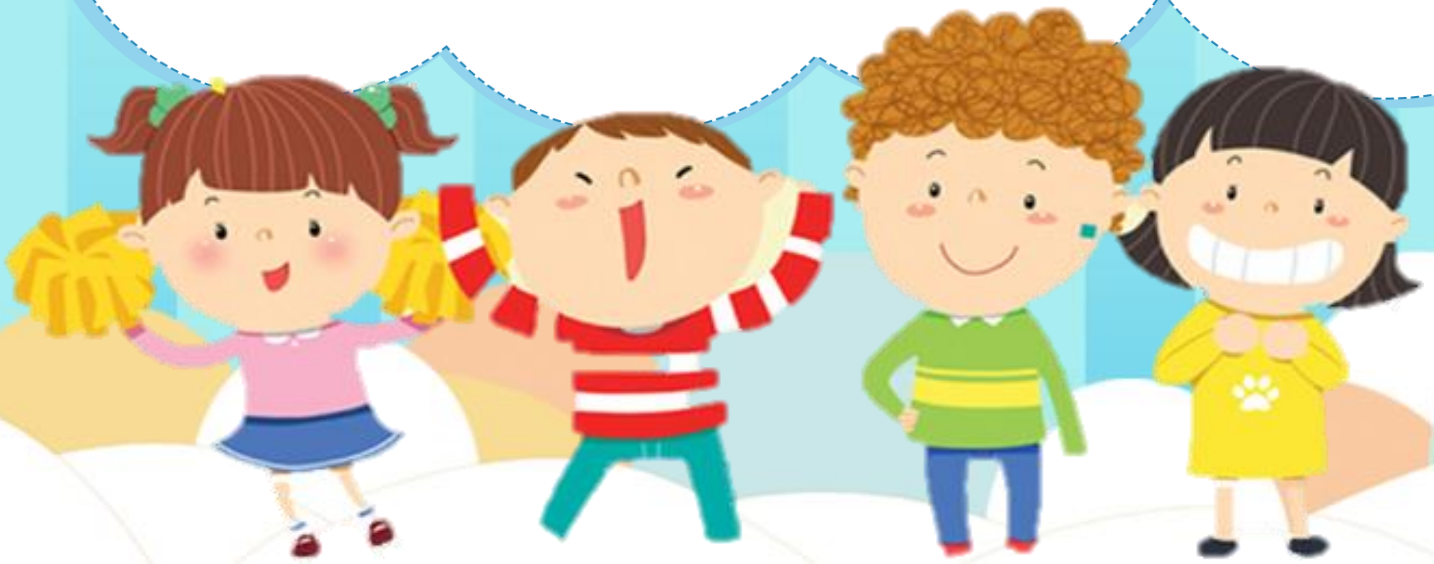

Tạm biệt và hẹn gặp lại